Actividad de sentido numérico

Figura	**Pirámide de base cuadrada** 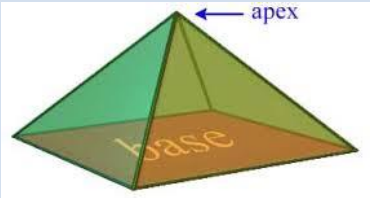	**Pirámide de base triangular** 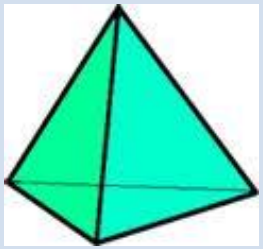	**Cubo** 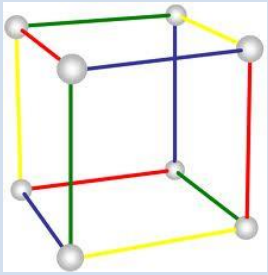	**Prisma rectangular** 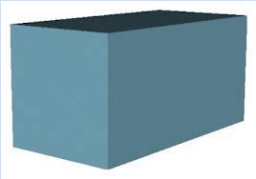
Número de esquinas				
Número de caras				
Número de apéndices				
Número de Bordes				
Total:				
Cual Figura tiene más?				